Kniffelige Blumensuche

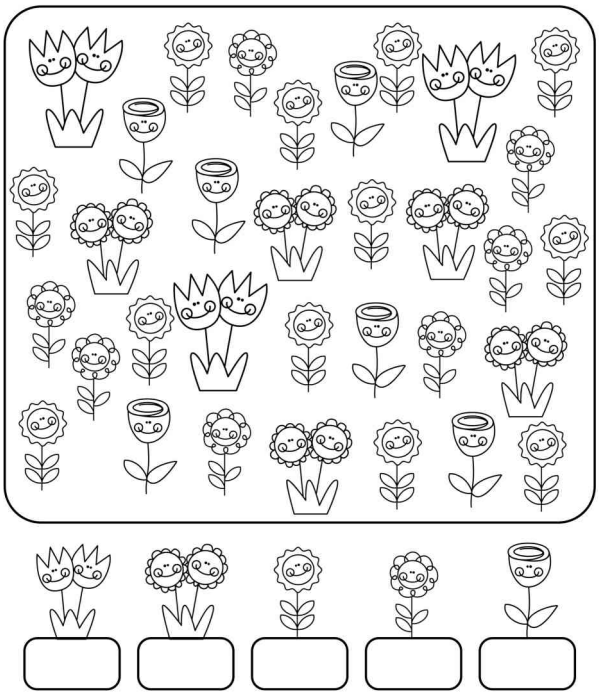

Zähle jede Figur.
Schreibe die Zahl in das richtige Kästchen.

Welche Blume kommt am häufigsten vor?
Welche Blume kommt am wenigsten vor?
Gibt es Blumen, die gleich oft vorkommen?

www.abcund123.de - Bilder: Graphics from the Pond

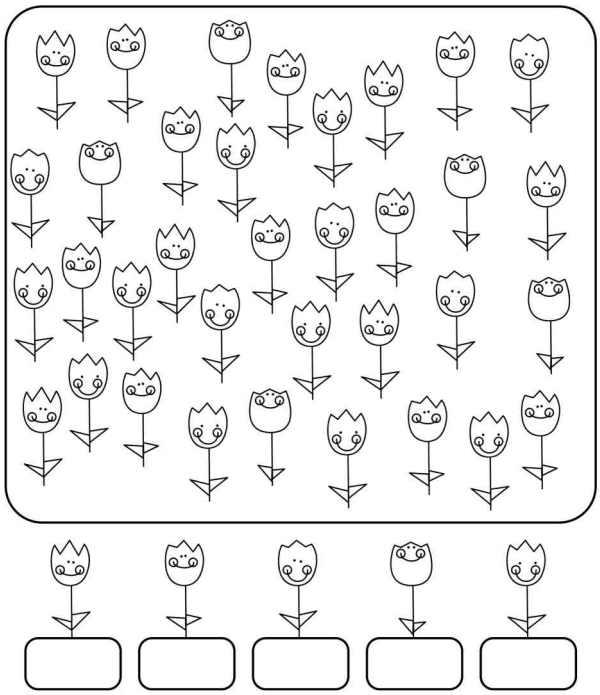

Zähle jede Figur.
Schreibe die Zahl in das richtige Kästchen.

Welche Blume kommt am häufigsten vor?
Welche Blume kommt am wenigsten vor?
Gibt es Blumen, die gleich oft vorkommen?

www.abcund123.de - Bilder: Graphics from the Pond

www.abcund123.de

Bilder: Graphics from the Pond
Redaktion: Stephany Koujou

Nur für den schulischen und persönlichen Gebrauch.

Keine kommerzielle Verwendung!

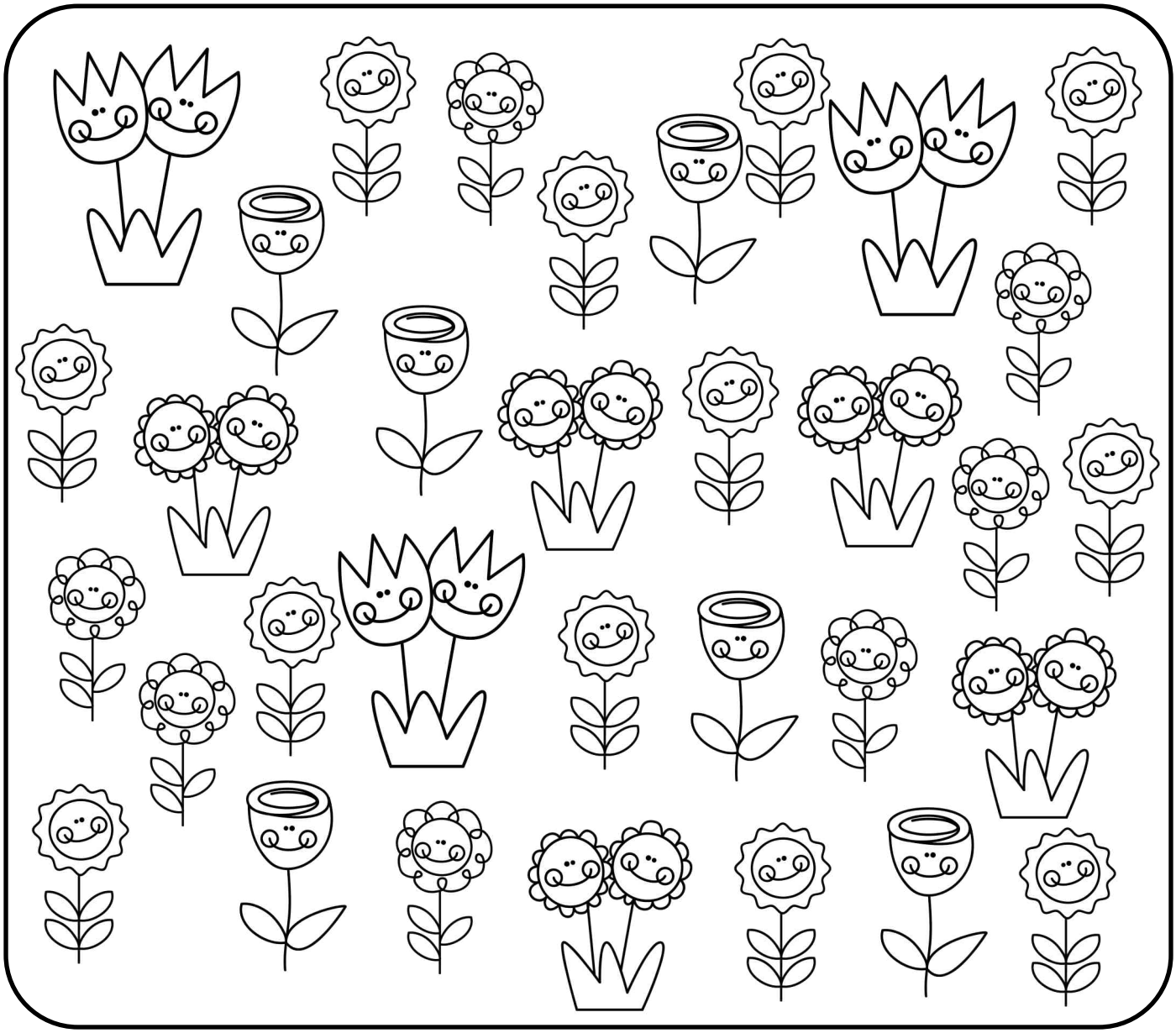

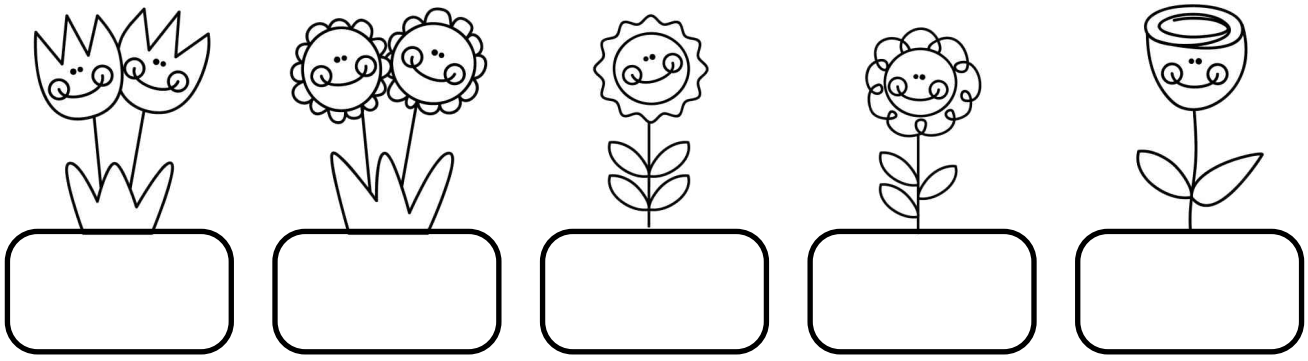

Zähle jede Figur.
Schreibe die Zahl in das richtige Kästchen.

Welche Blume kommt am häufigsten vor?
Welche Blume kommt am wenigsten vor?
Gibt es Blumen, die gleich oft vorkommen?

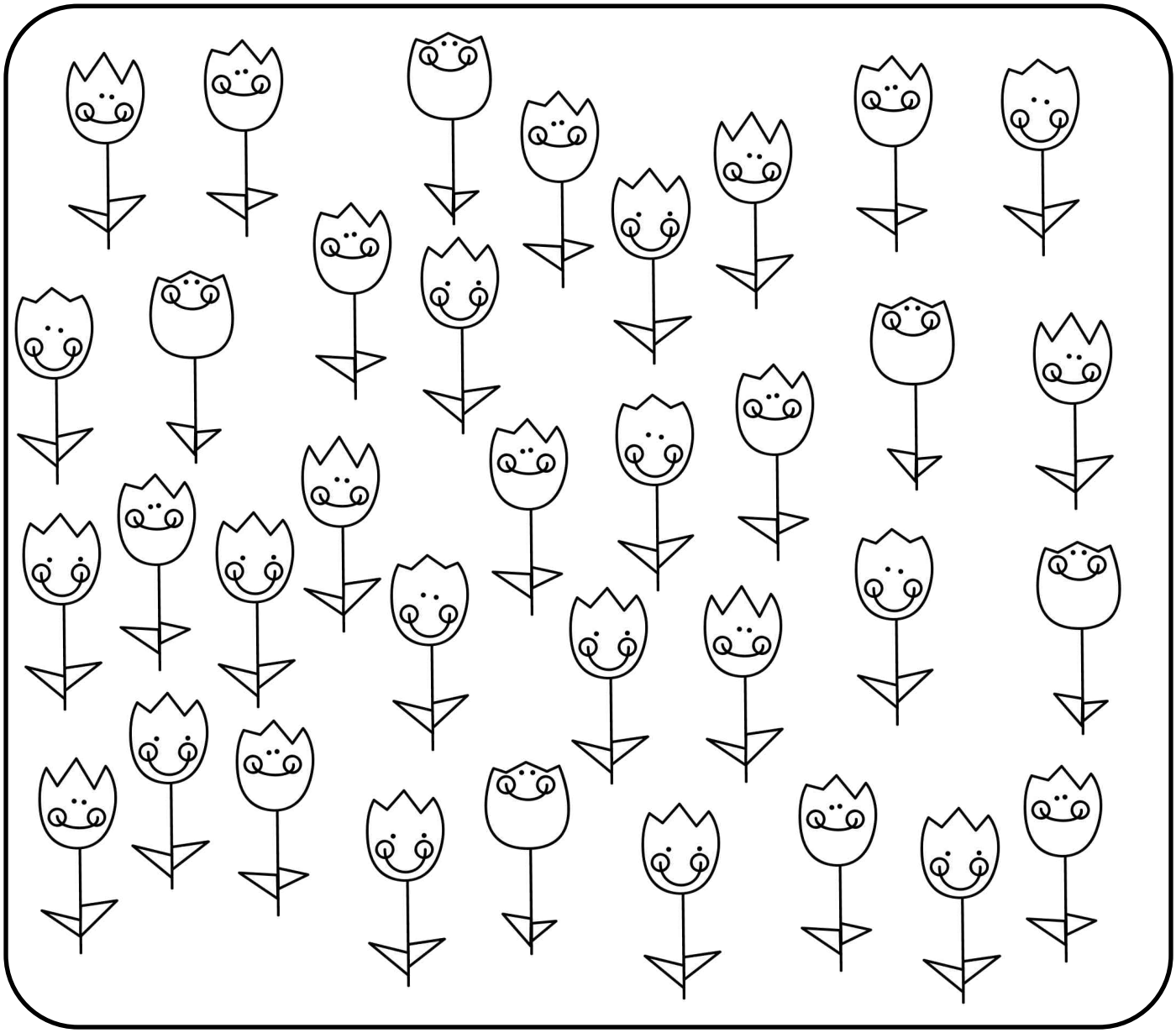

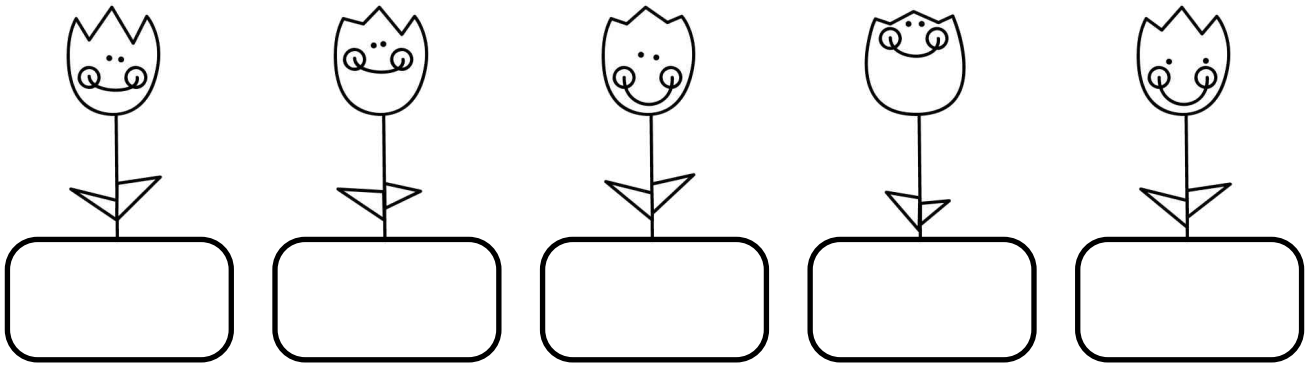

Zähle jede Figur.
Schreibe die Zahl in das richtige Kästchen.

Welche Blume kommt am häufigsten vor?
Welche Blume kommt am wenigsten vor?
Gibt es Blumen, die gleich oft vorkommen?